0:30

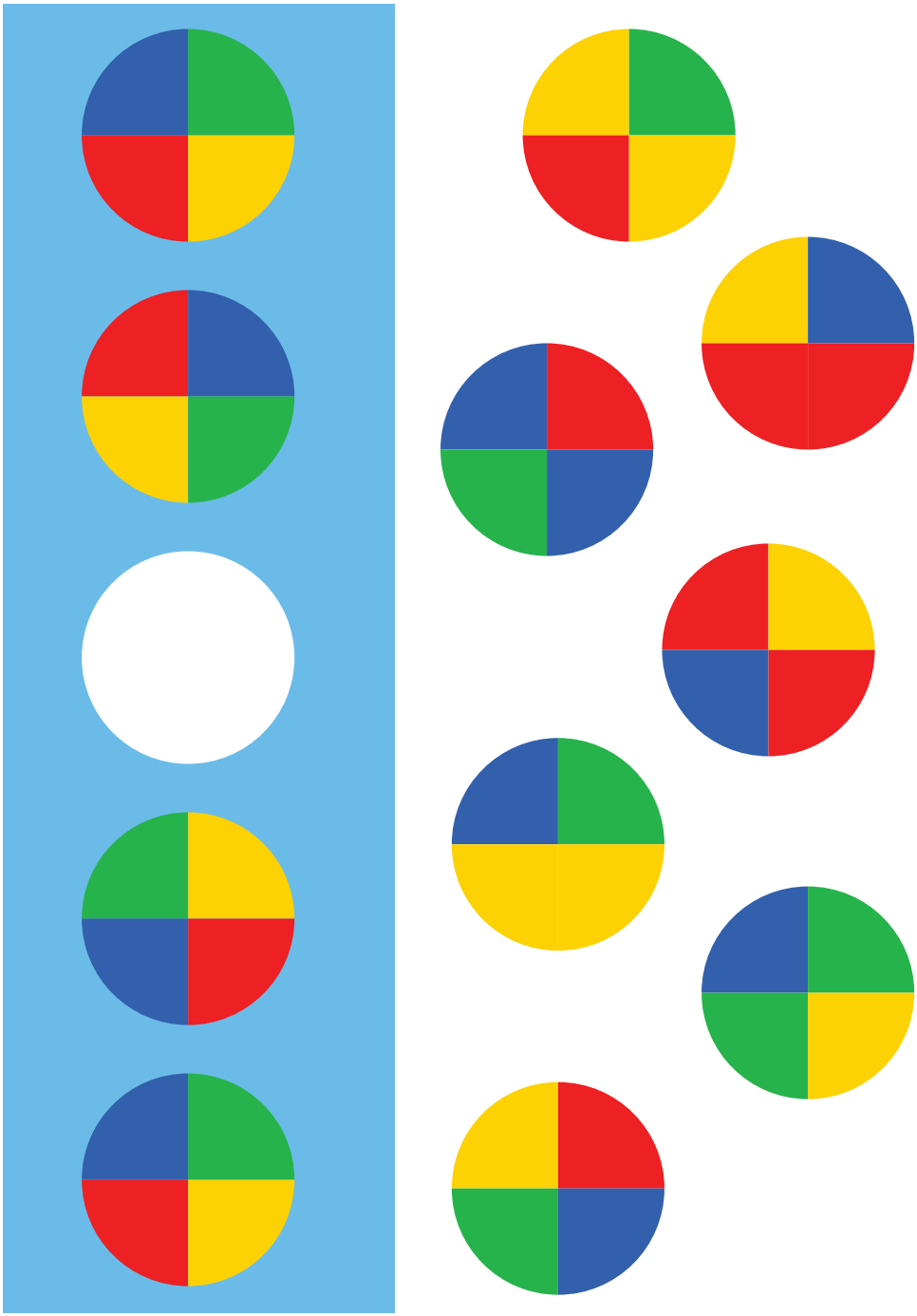

Какого кружка не хватает в голубом прямоугольнике?

0:30

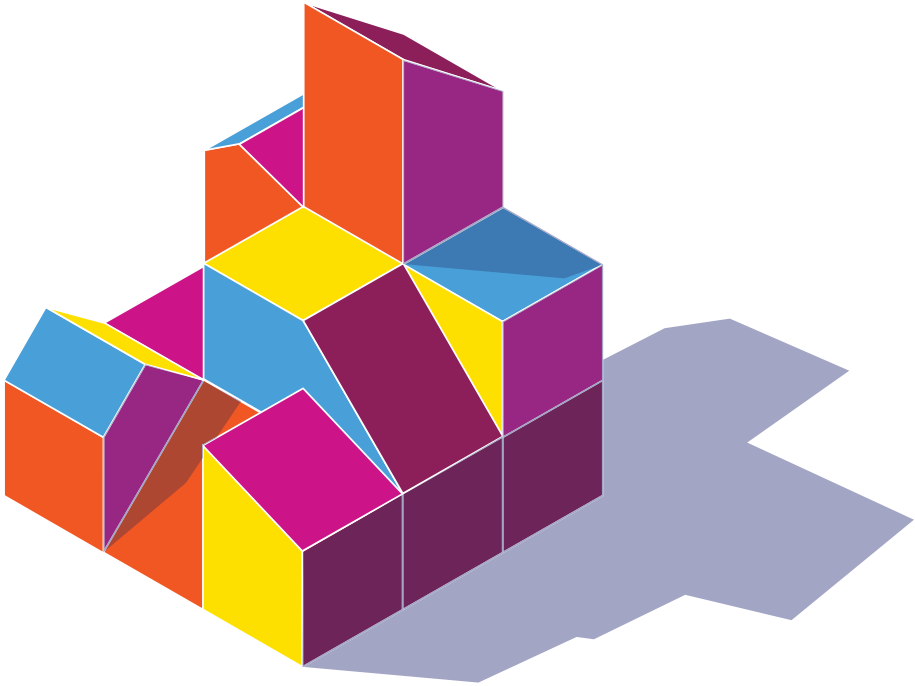

Какой из приведённых видов сверху соответствует этой фигуре?

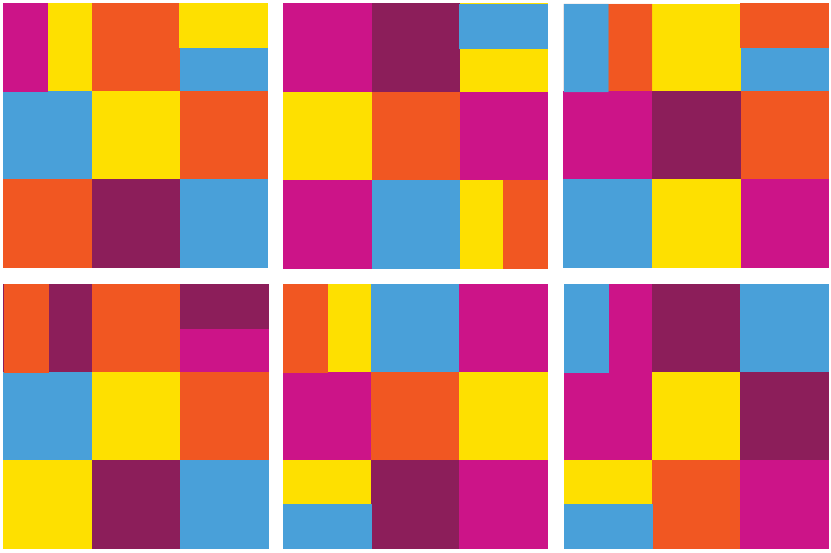

1:05

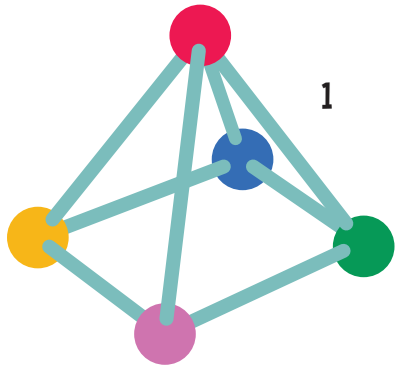

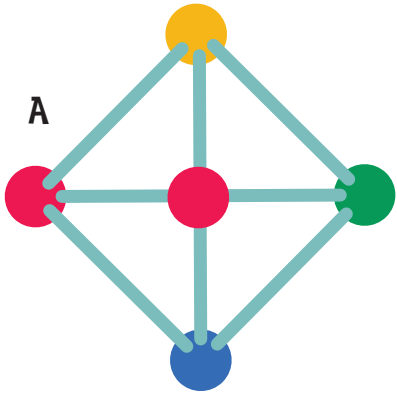

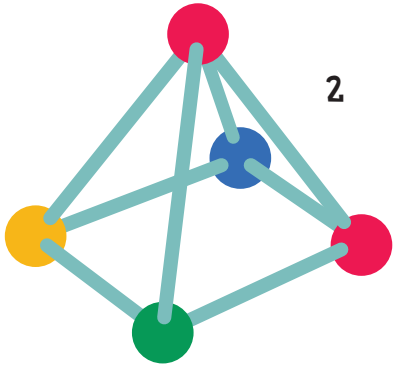

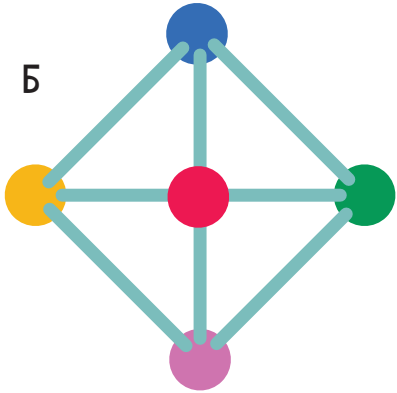

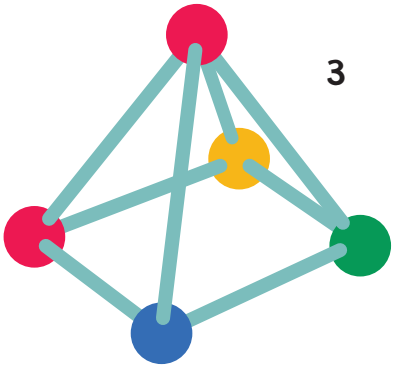

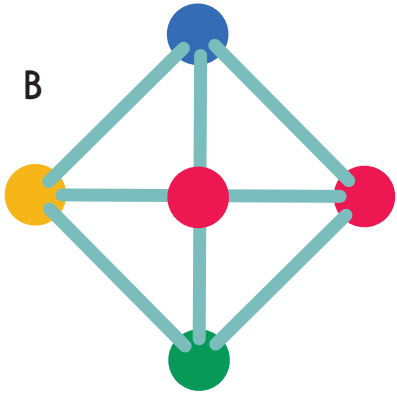

Определи вид сверху для каждой из этих трёхмерных фигур.

1:05

Сколько желудей соберёт каждая белка?

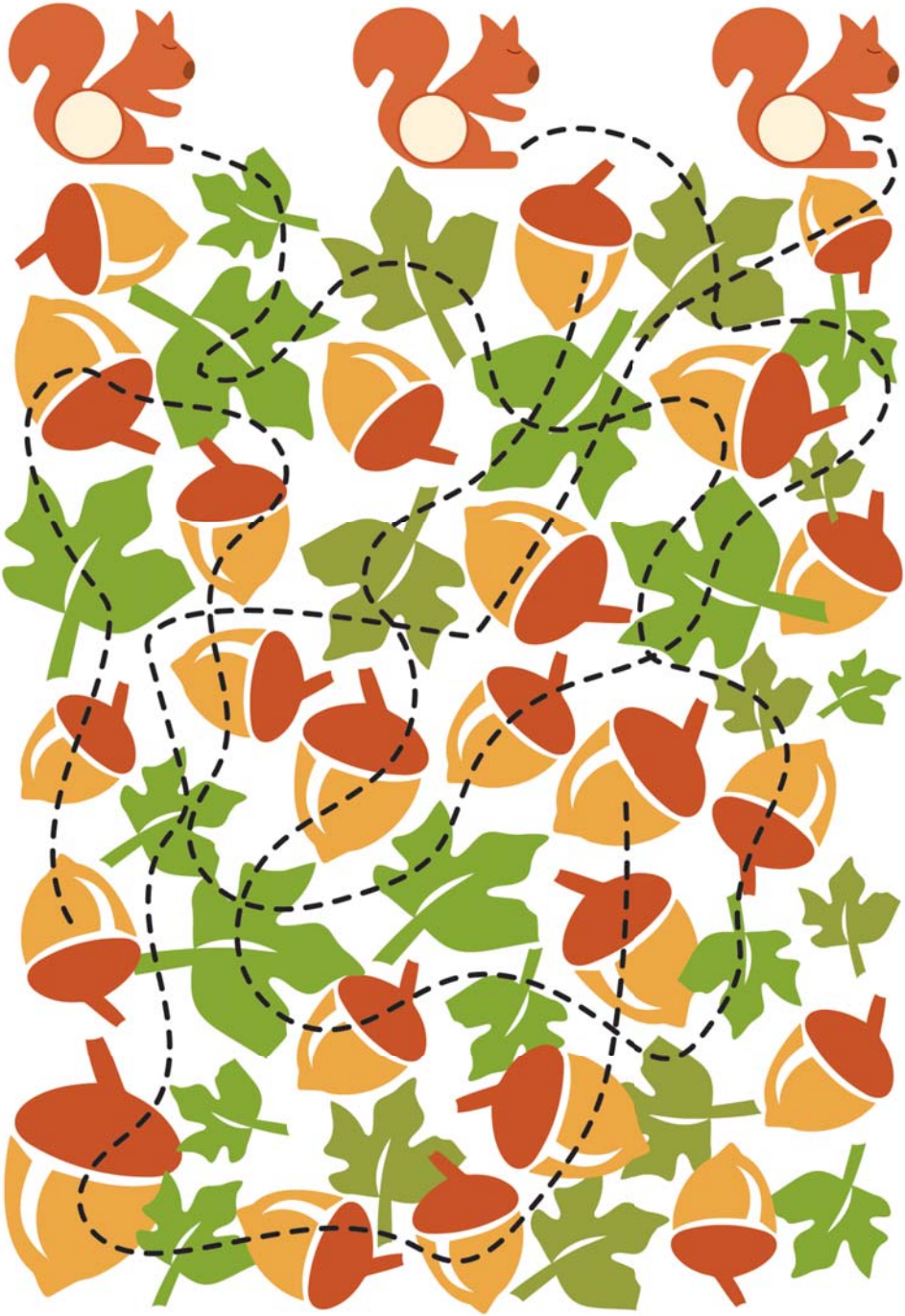

4:20

Кто здесь лишний?

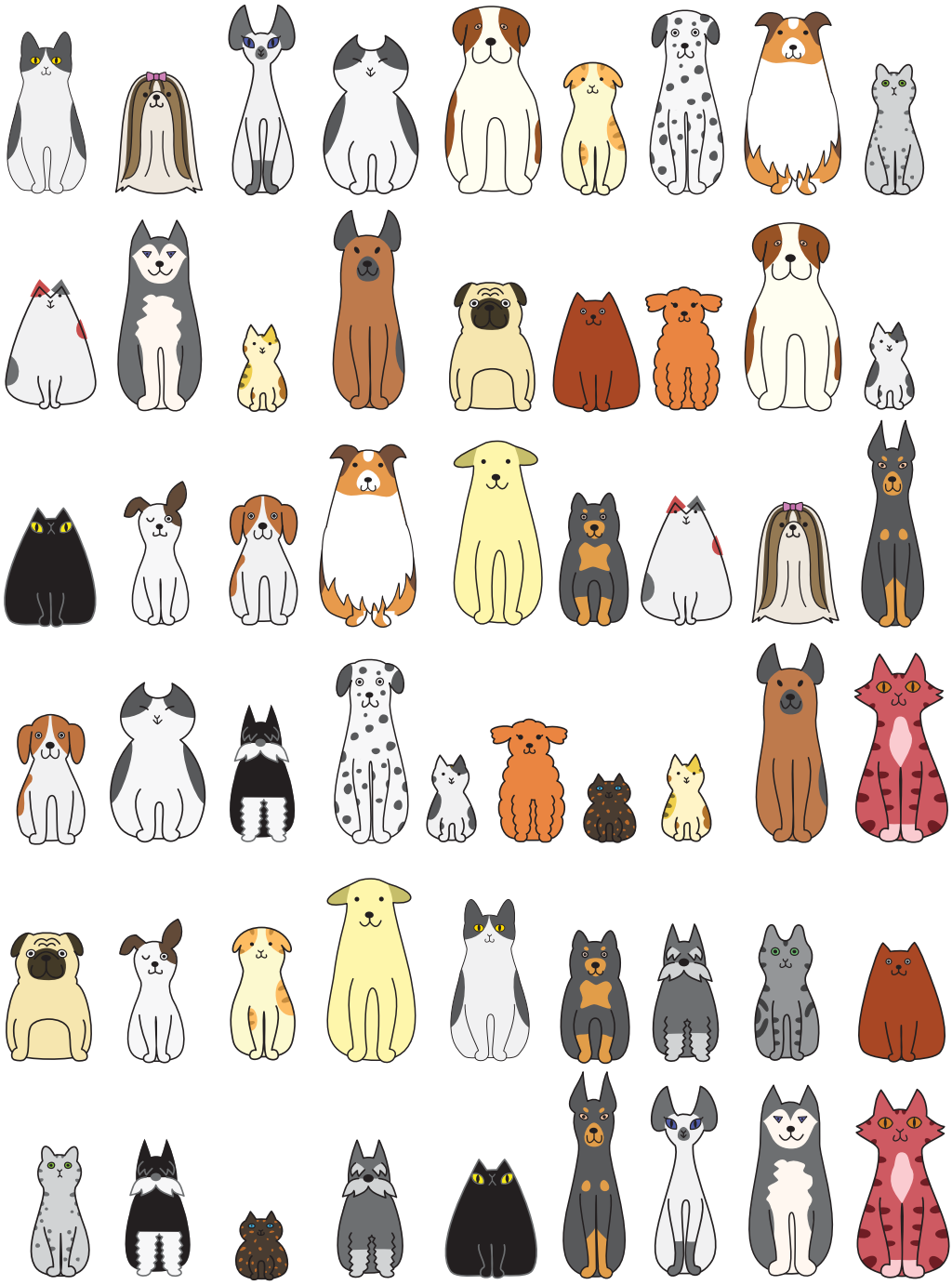

5:00

Какая фигура самая тяжёлая, если кубики весят по-разному?

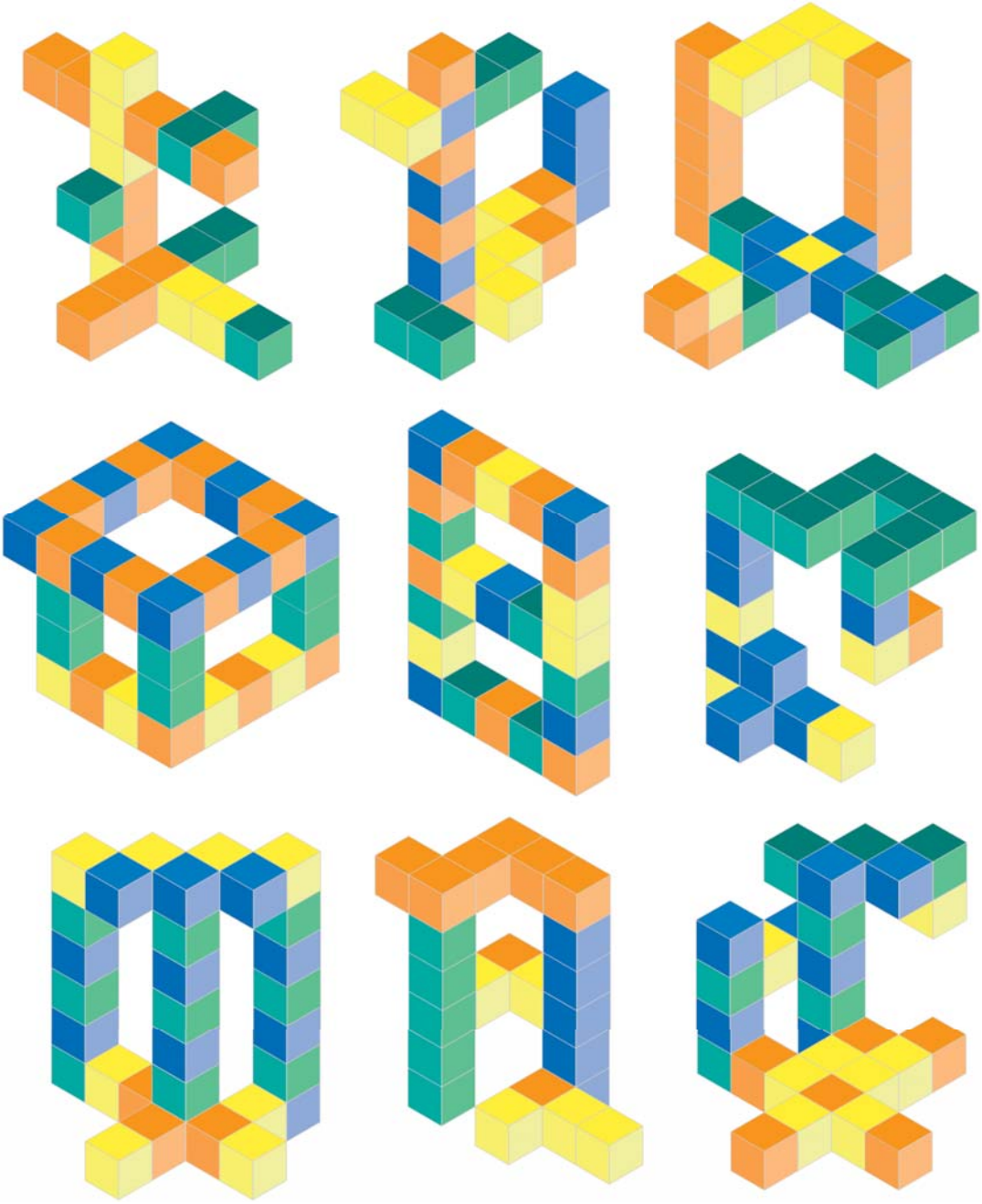

Зелёный: 5 кг Синий: 3 кг
Оранжевый: 3 кг Жёлтый: 1 кг